STM Srovnávací testy mládeže

ČSOS

VZOROVÝ TEST

V následujících asi 15 minutách vás čeká teoretický test z vašich orientačních dovedností. Prosím, čtěte pozorně veškeré pokyny a poslouchejte pokyny, které budete dostávat od řídícího průběhu testu.

Hodně úspěchu vám přejí Marek Cahel a Libor Zřídkaveselý

©Český svaz orientačních sportů

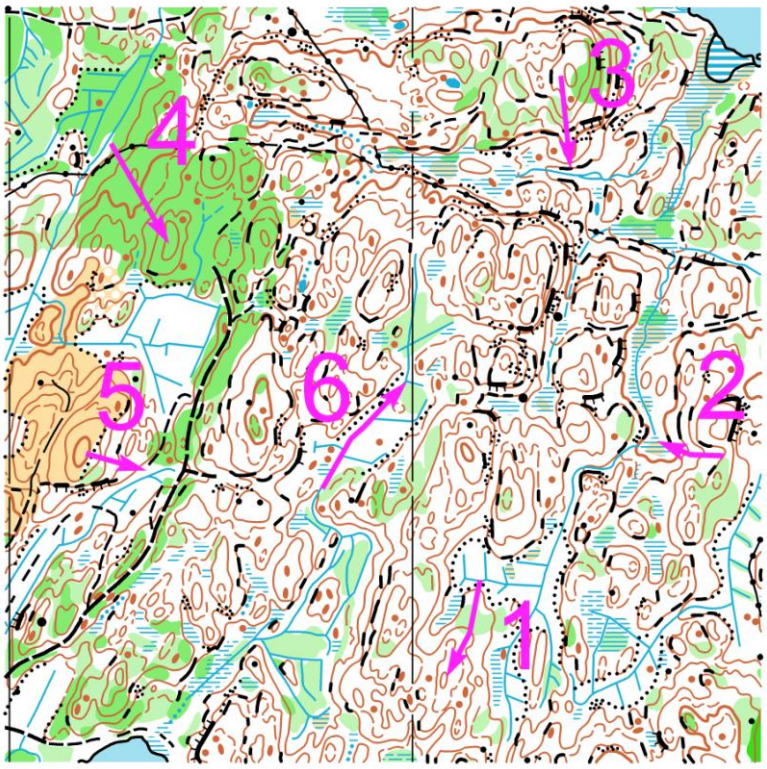

TEST číslo 1

V následujícím testu bude vaším úkolem určit, kterým směrem vedou šipky vyznačené na mapě. Všechny šipky vedou vždy třemi možnými směry:

1. do kopce – vyznačujte do řešení – ↑
2. z kopce – vyznačujte do řešení – ↓
3. po rovině – vyznačujte do řešení – →

Na test budete mít časový limit 1 minuta a 30 vteřin. Nyní si vyzkoušejte na připraveném příkladu, zda zadání rozumíte a případně se zeptejte, pokud něčemu nerozumíte.

DOKUD NEBUDETE VYZVÁNI, NEOTÁČEJTE STRÁNKU

TEST číslo 1 – časový limit 1 minuta a 30 vteřin.

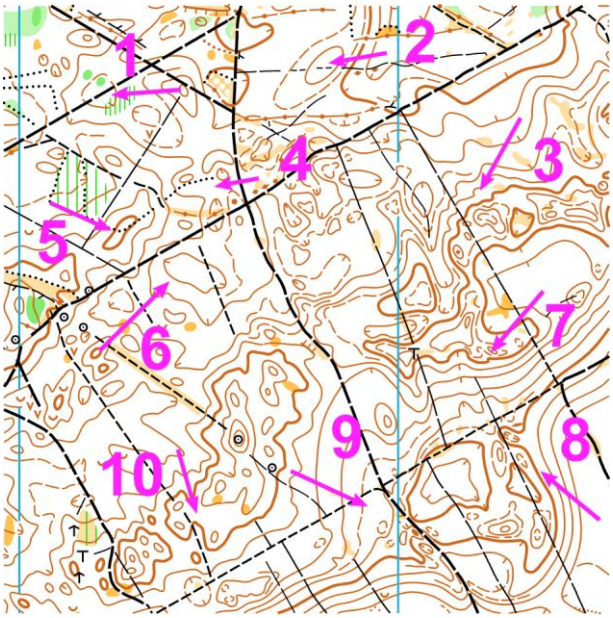

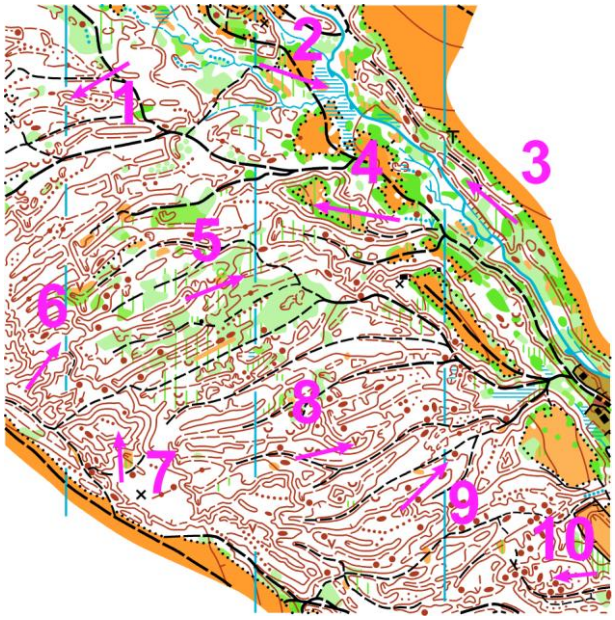

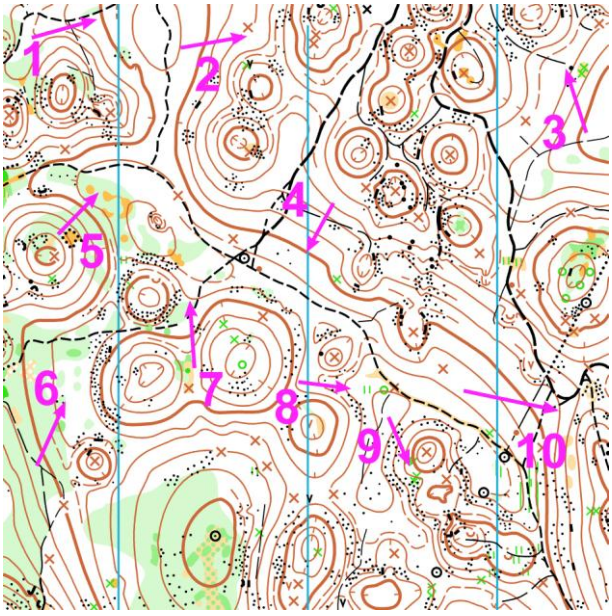

TEST číslo 2

V následujícím testu bude vaším úkolem přiřadit k uvedeným výškovým profilům úsečku nakreslenou v mapě. V zadání máte vždy 3 profily a v mapě 4 úsečky. Do řešení zapisujte písmena, která jednotlivé úsečky označují. Není definováno, z které strany úsečky výškový profil začíná, a tedy musíte vyzkoušet obě možnosti začátku u každého profilu.
Na test budete mít časový limit 3 minuty. Nyní si vyzkoušejte na připraveném příkladu, zda zadání rozumíte a případně se zeptejte, pokud něčemu nerozumíte.

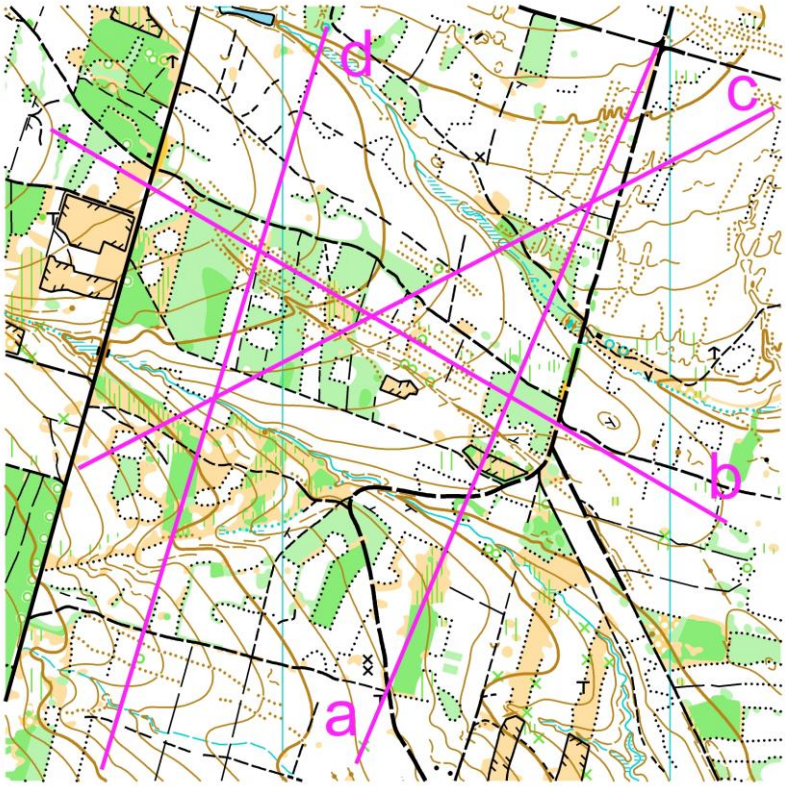

1

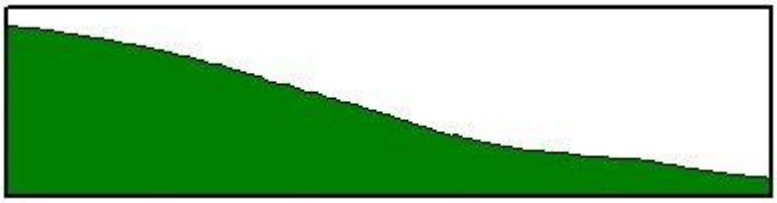

2

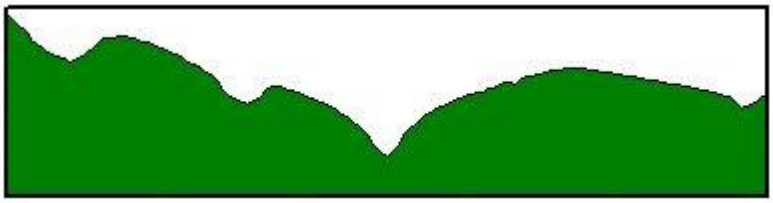

3

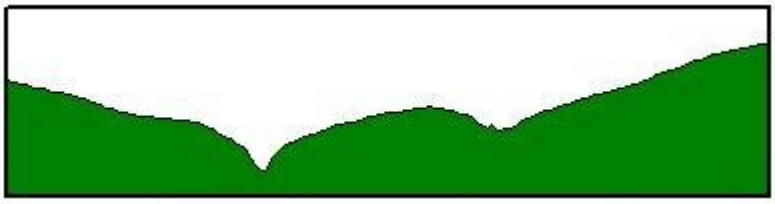

DOKUD NEBUDETE VYZVÁNI, NEOÁČEJTE STRÁNKU

TEST číslo 2 – časový limit 3 minuty.

Mapa 1

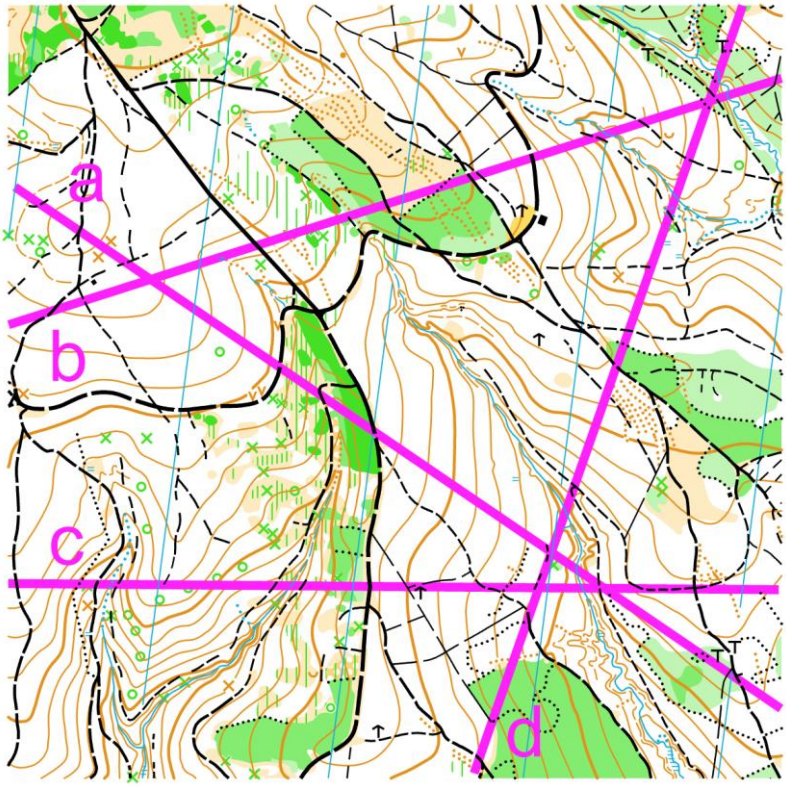

1

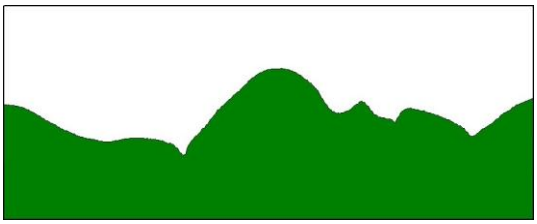

2

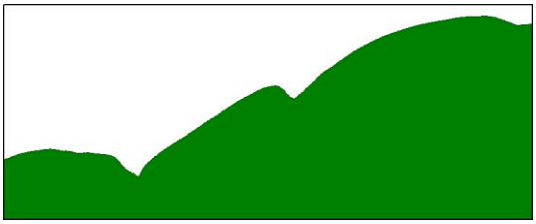

3

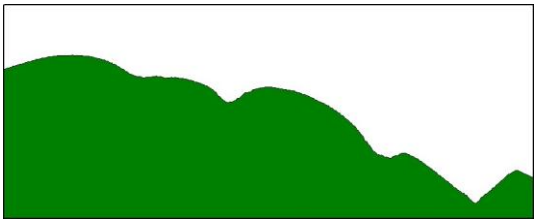

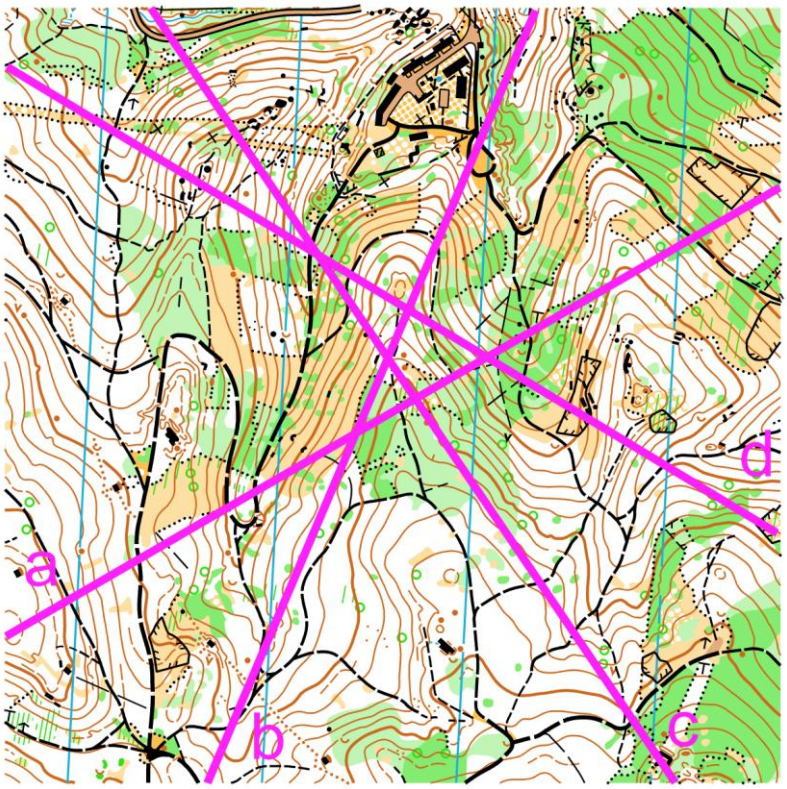

1

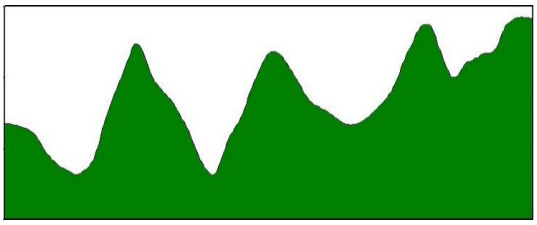

2

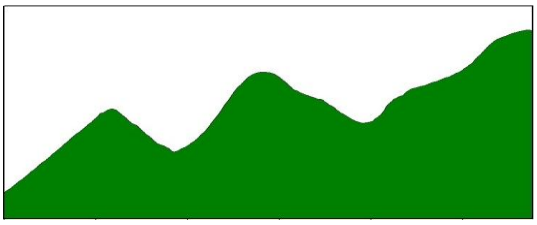

3

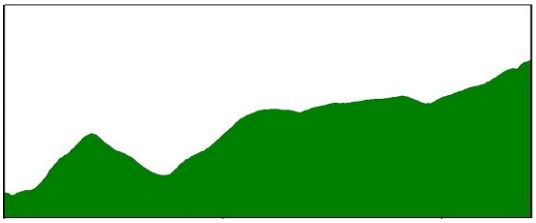

Mapa 3

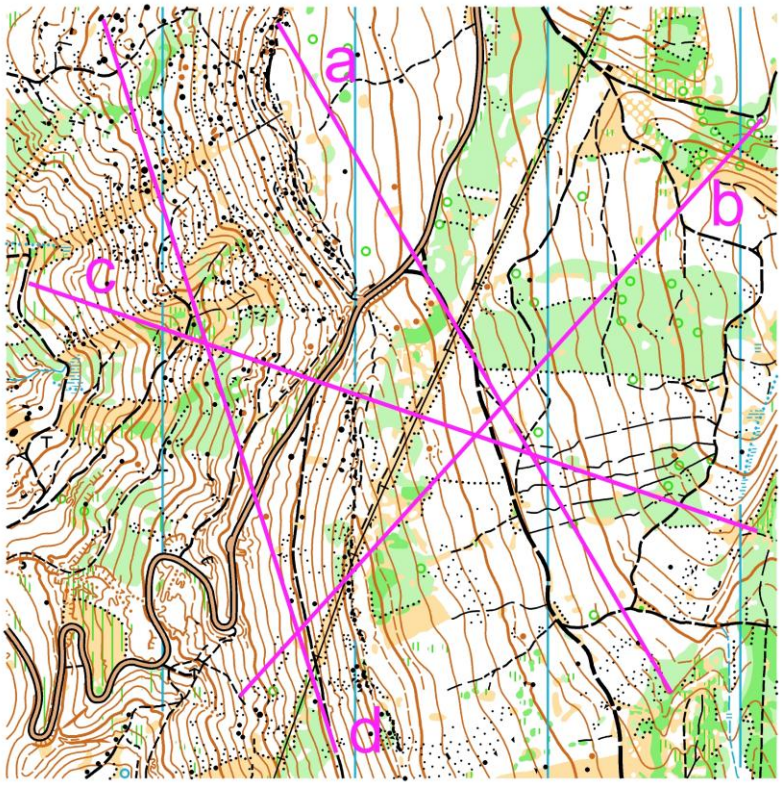

1

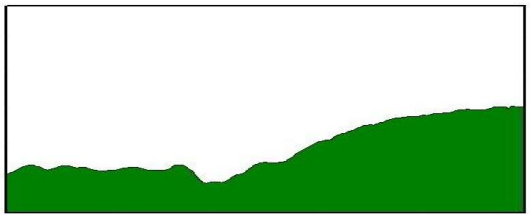

2

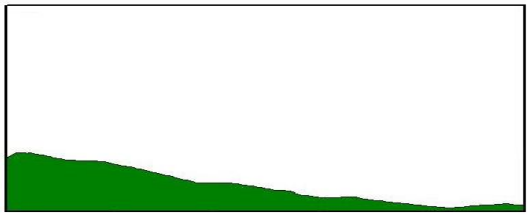

3

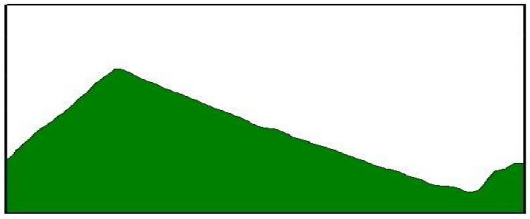

TEST číslo 3

V následujícím testu bude vaším úkolem přiřadit k postupům nakresleným v mapě mezi kontrolami 1 a 2, příslušný výškový profil. V zadání máte vždy 4 profily a 3 postupy v mapě 4. Do řešení zapisujte číslo, které označuje jednotlivé profily. Výškový profil vždy začíná u kontroly 1 a končí u kontroly 2. každého profilu.

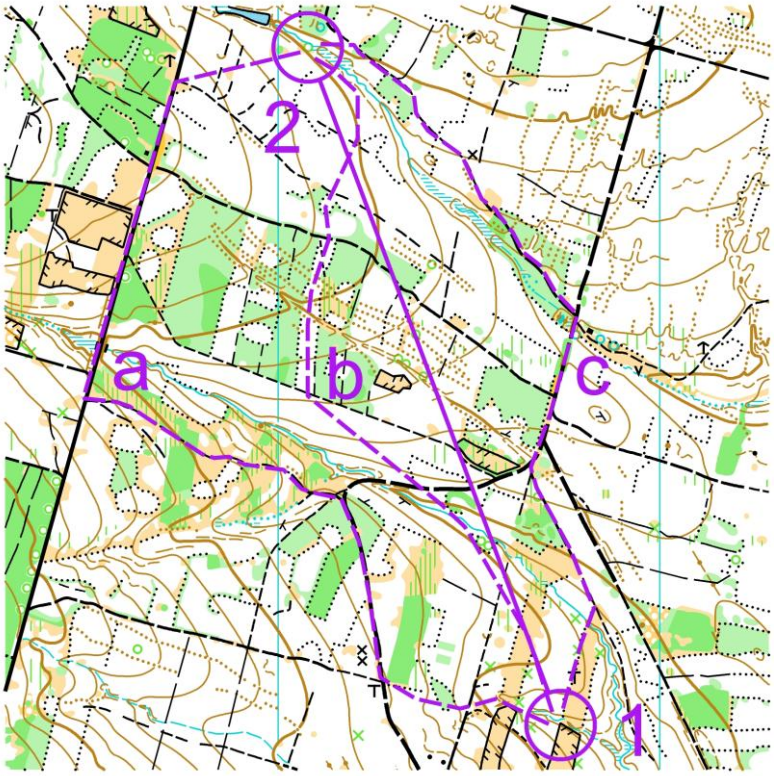

Na test budete mít časový limit 3 minuty. Nyní si vyzkoušejte na připraveném příkladu, zda zadání rozumíte a případně se zeptejte, pokud něčemu nerozumíte.

1

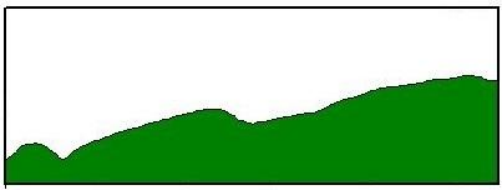

2

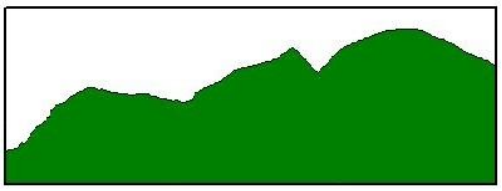

3

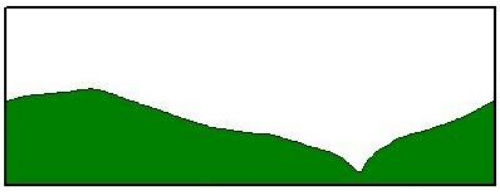

4

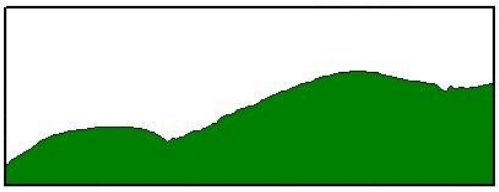

DOKUD NEBUDETE VYZVÁNI, NEOTÁČEJTE STRÁNKU

TEST číslo 3 – časový limit 3 minuty.

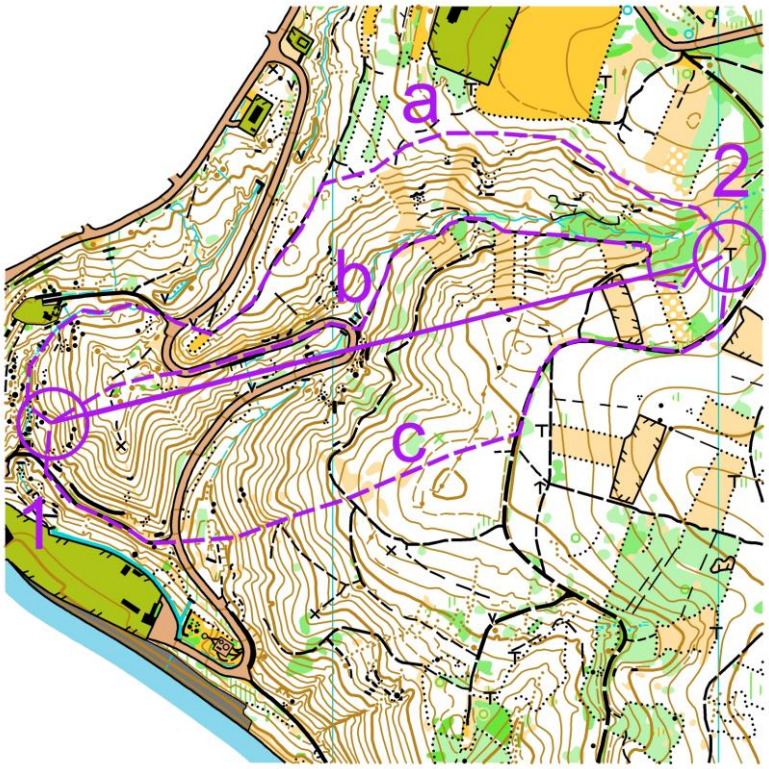

Mapa 1

1

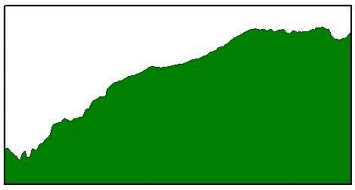

2

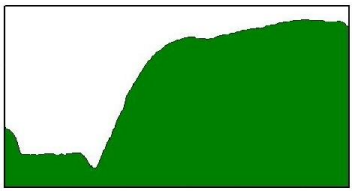

3

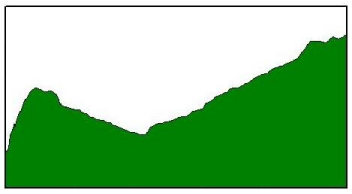

4

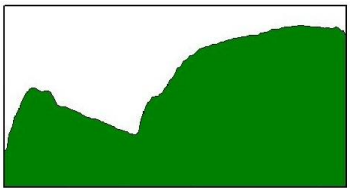

Mapa 2

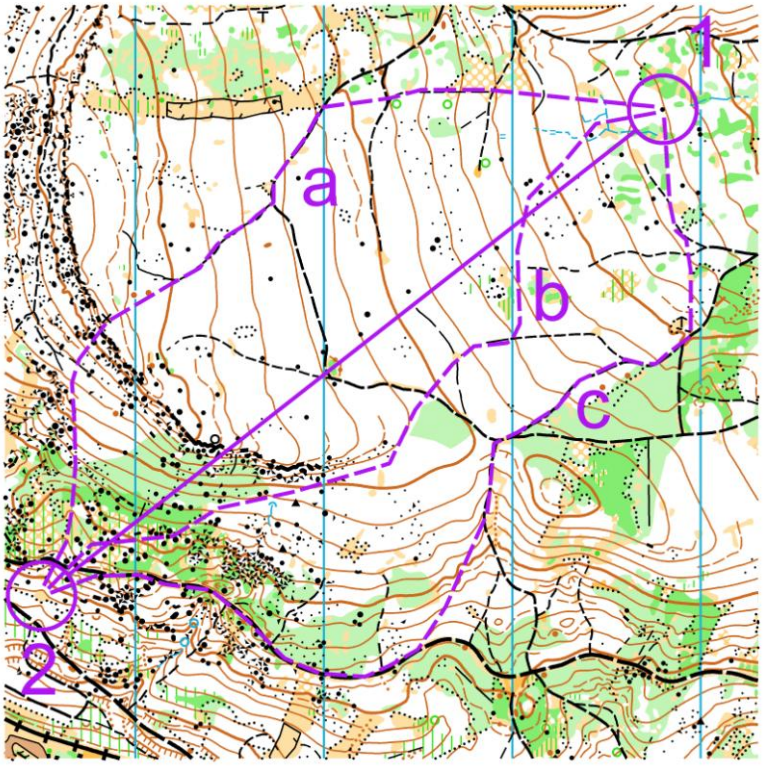

1

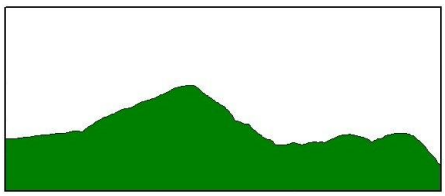

2

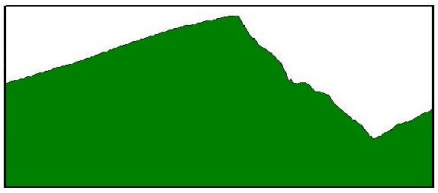

3

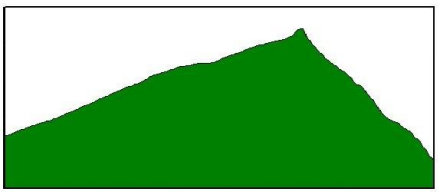

4

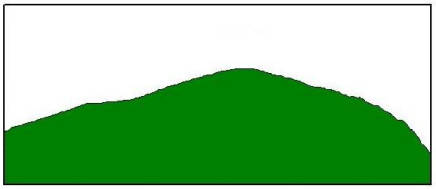

Mapa 3

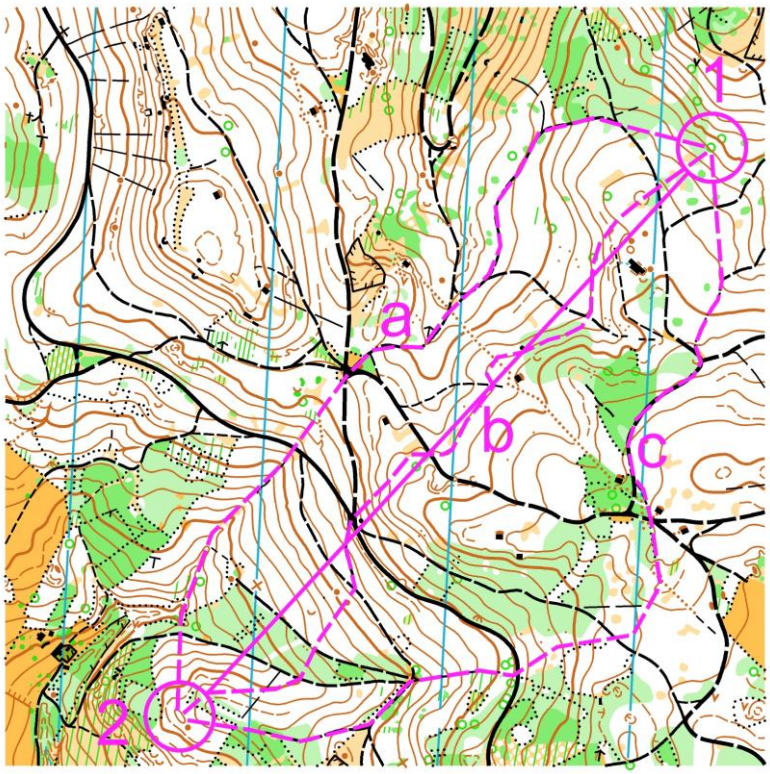

1

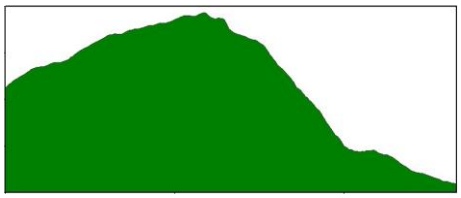

2

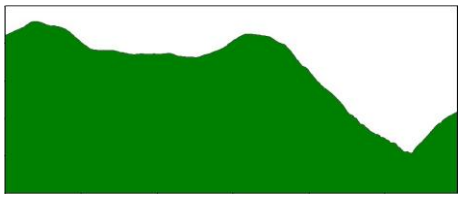

3

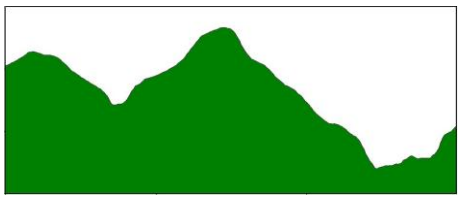

4

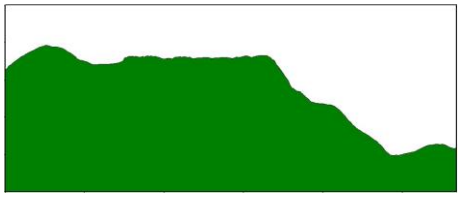

TEST číslo 4

V následujícím testu bude vaším úkolem nalézt nejkratší postup mezi kontrolami 1 a 2 na sprintové mapě. Nehledáte optimální, ale NEJKRATŠÍ postup. V každé mapě máte nakreslené 3 postupy a do řešení zapisujete písmeno toho postupu, který je podle vás nejkratší.

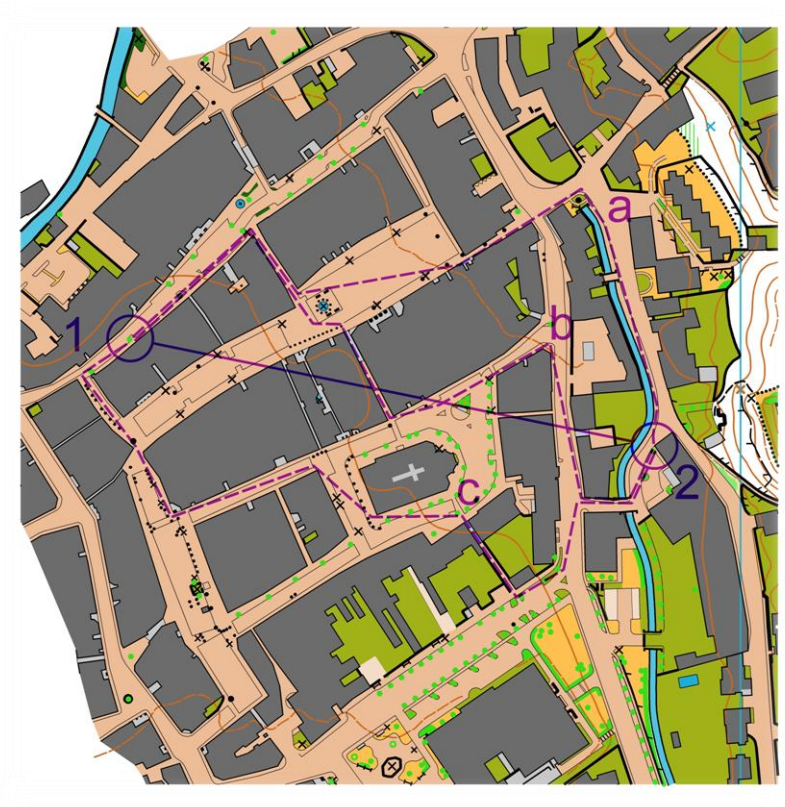

Na test budete mít časový limit 60 vteřin. Nyní si vyzkoušejte na připraveném příkladu, zda zadání rozumíte a případně se zeptejte, pokud něčemu nerozumíte.

DOKUD NEBUDETE VYZVÁNI, NEOTÁČEJTE STRÁNKU

TEST číslo 4 – časový limit 30 vteřin.

Mapa 1, 2, 3

1

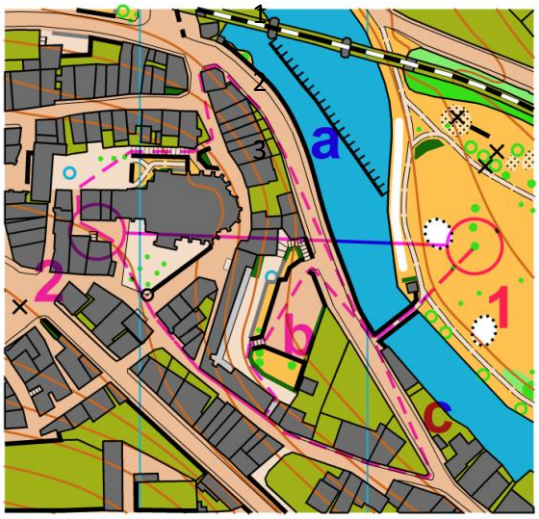

2

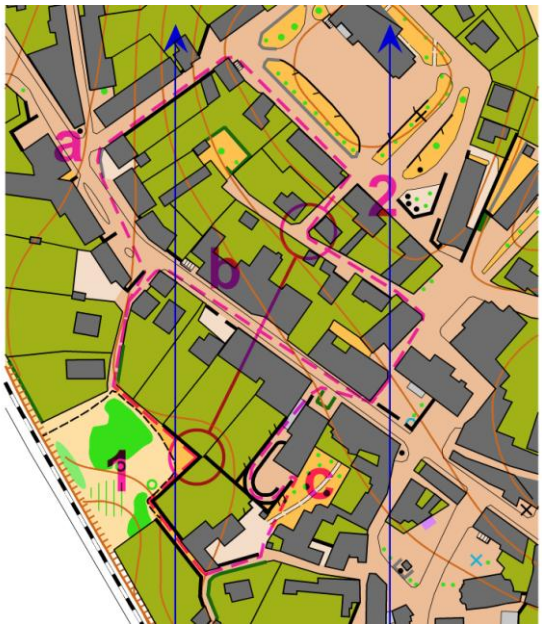

3

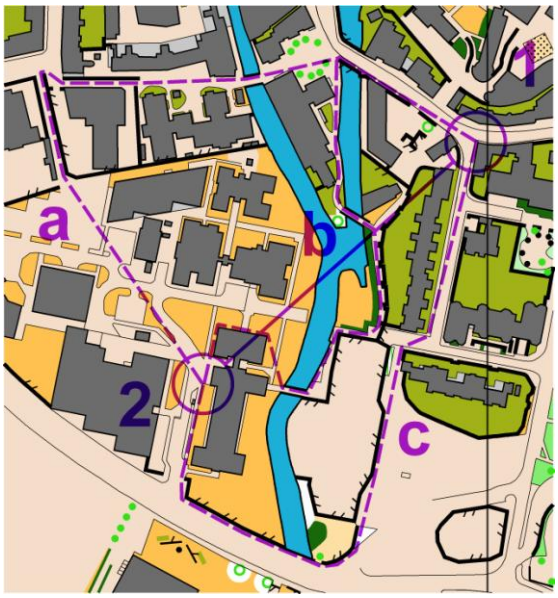